MIĘDZYSZKOLNA
LIGA PRZEDMIOTOWA

PŁOCK 2026

MATEMATYKA

KLASA VIII

KOD UCZNIA

ZADANIA

Zadanie 1. (0-1 p)
Jeśli 40% liczby a jest równe 50% liczby b, to 40% liczby b jest równe:

A. 24%a B.28%a C.32%a D. 36%a

Zadanie 2. (0-1 p)
Pewna liczba dwucyfrowa zwiększa się dziewięciokrotnie, gdy między cyfrę dziesiątek a jedności wpiszemy zero. Wybierz właściwą odpowiedź. Cyfra dziesiątek liczby dwucyfrowej, to:

A.3 B. 4 C. 5 D.6

Zadanie 3. (0-1 p)
W urnie są kule białe i czarne. Prawdopodobieństwo wylosowania białej kuli wynosi $\frac{1}{3}$. Gdy dołożymy do urny sześć kul białych, prawdopodobieństwo wylosowania białej kuli wzrośnie o $\frac{1}{6}$. Liczba czarnych kul w urnie wynosi:

A.6 B. 8 C. 10 D. 12

Zadanie 4. (0-1 p)
Kran napełnia pustą wannę w ciągu 20 minut. Odpływ opróżnia pełną wannę w ciągu 10 minut. Określ prawdziwość zdań.
Wybierz P jeśli zdanie jest prawdziwe lub F jeśli zdanie jest fałszywe.

Jeśli w pełnej wannie otworzymy odpływ i równocześnie odkręcimy kran to opróżnienie wanny będzie trwało 20 minut.	Prawda	Fałsz
Jeśli w pustej wannie otworzymy odpływ i równocześnie odkręcimy kran to po 20 minutach wanna napełni się wodą do połowy.	Prawda	Fałsz

Zadanie 5. (0-3 p)

Trzej koledzy – Bartek, Oskar i Igor – wymienili się między sobą kartami z limitowanej edycji „Gwiazdy Futbolu”. Najpierw Bartek przekazał Oskarowi $\frac{1}{3}$ swoich kart. Następnie Oskar oddał Igorowi $\frac{1}{4}$ wszystkich kart, które miał po otrzymaniu kart od Bartka. Na końcu Igor przekazał Bartkowi $\frac{1}{10}$ wszystkich kart, które posiadał po otrzymaniu kart od Oskara. Po zakończeniu wszystkich wymian okazało się, że każdy z chłopców ma dokładnie 162 karty.

Ile kart w swojej kolekcji miał każdy z nich na samym początku ?

Zadanie 6. (0-3 p)

O godzinie 9:00 kurier wyjechał z bazy na skuterze poruszając się ze stałą prędkością $21\,km/h$. Po 25 minutach dyspozytor zorientował się, że kurier zabrał niewłaściwą paczkę. Natychmiast wysłał za nim motocyklistę, który poruszał się z prędkością $56\,km/h$. Oblicz, o której godzinie i w jakiej odległości od bazy, motocyklista przekazał kurierowi właściwą paczkę.

Zadanie 7. (0-3 p)

Pewien artysta zaprojektował płytkę ceramiczną w kształcie sześciokąta foremnego. Postanowił zwiększyć bok zaprojektowanej płytki o 2 dm. Zauważył, że po zwiększeniu długości boku pole powierzchni płytki wzrośnie o $18\sqrt{3}\mathrm{dm}^2$. Wewnątrz tak powiększonej płytki artysta chce zamontować największe możliwe okrągłe lustro. O ile procent pole powiększonej płytki jest większe od powierzchni lustra? Wynik zaokrąglij do części dziesiątych (w obliczeniach przyjmij $\pi \approx 3{,}14 oraz \sqrt{3} \approx 1{,}73$).

Zadanie 8. (0-3 p)

Młody artysta otrzymał zlecenie na przygotowanie formy z bloku białego marmuru w kształcie sześcianu o objętości 64 m^3. Artysta postanowił nadać bryle lekkości poprzez „ścięcie” każdego z ośmiu narożników. Odcięte przez artystę narożniki to przystające ostrosłupy prawidłowe trójkątne, w których długości krawędzi bocznych odpowiadają $\frac{1}{4}$ długości krawędzi sześcianu. Oblicz pole powierzchni i objętość ściętych narożników.

BRUDNOPIS